LONGUEUR	Séquence 2	Séance 2
CP	TRACE ÉCRITE SANS CONCLUSION	

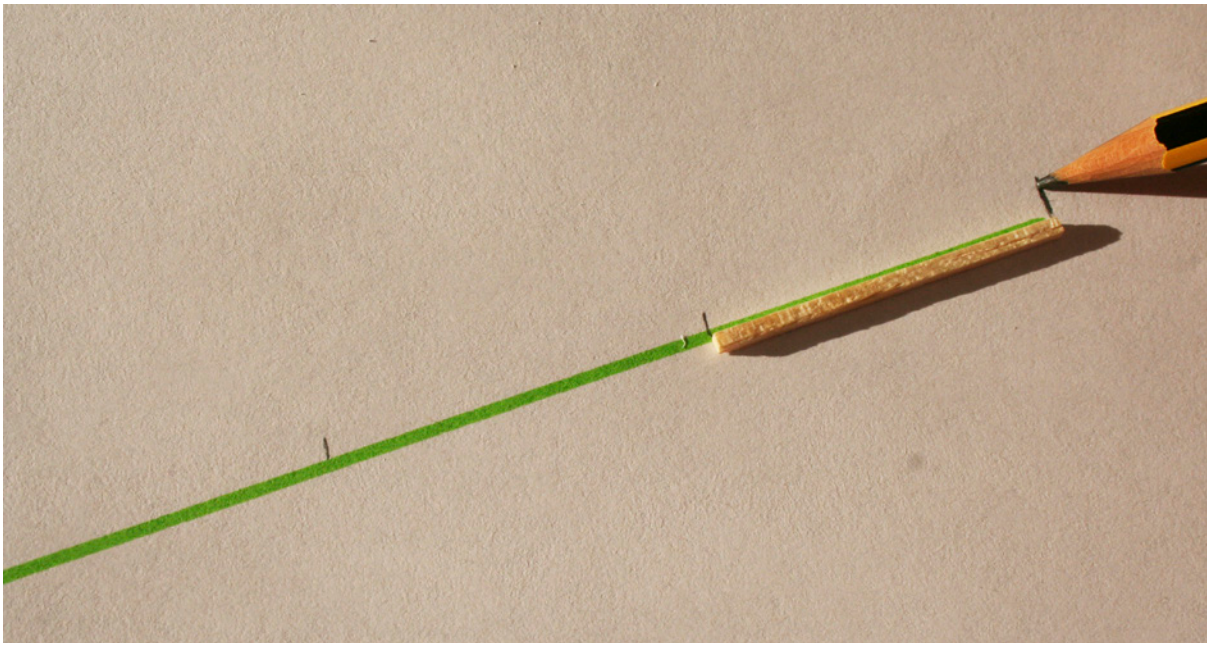

Quelle est la ligne la plus longue, la bleue ou la verte ?

La ligne bleue mesure ..... bâtons.

La ligne verte mesure ..... bâtons.

.....

.....

.....

.....

.....